1)

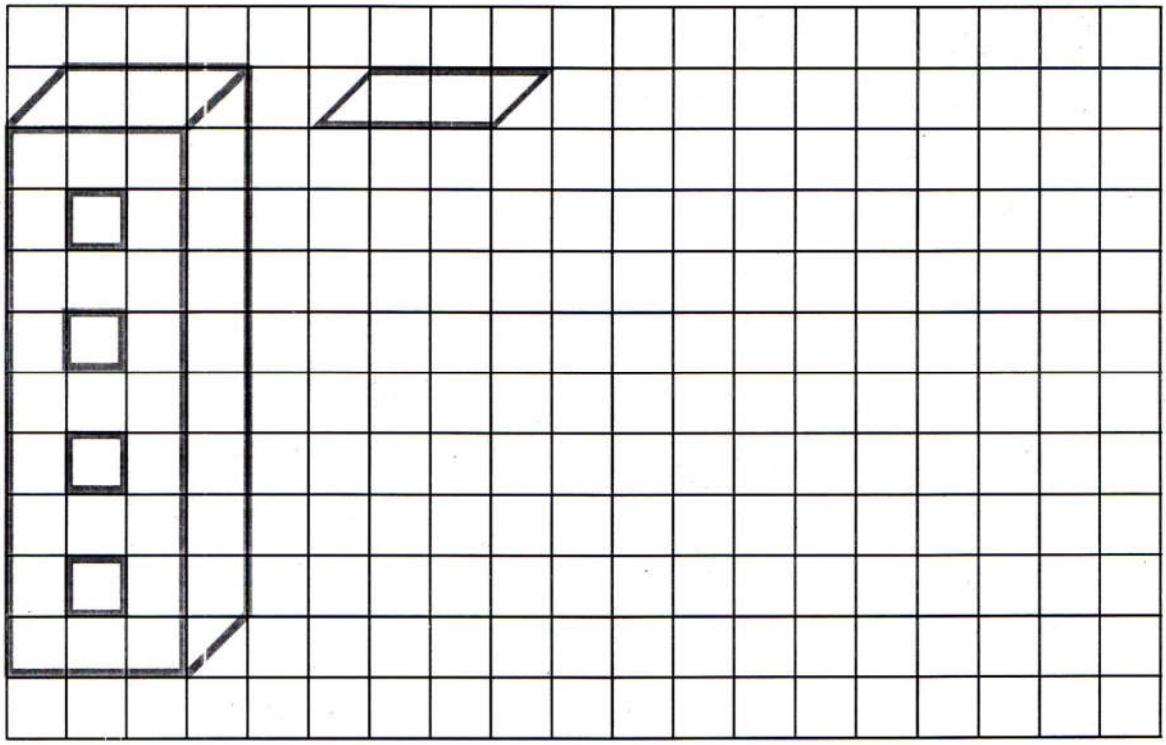

Na sídlišti stojí v řadě vedle sebe čtyři stejné domy. Nalep si do sešitu čtverečkovaný papír a narýsuj je.

2)

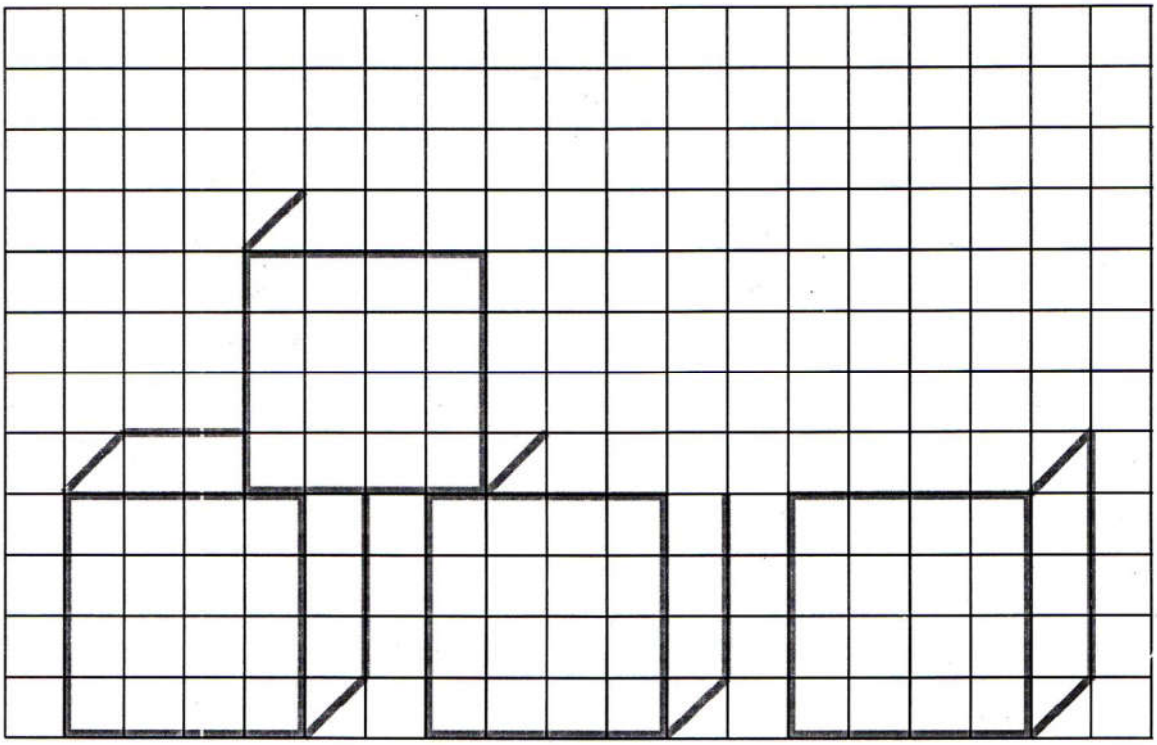

Aneta stavěla z kostek hrad. Nalep si do sešitu čtverečkovaný papír a kostky narýsuj. Zapiš si, jak se matematicky nazývají tělesa, z kterých Aneta stavěla.

3)

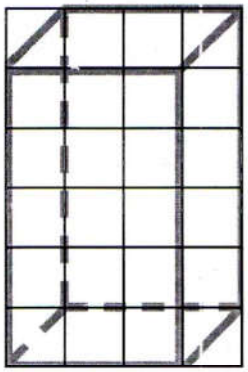

Na obrázku je krabice. Nalep si do sešitu čtverečkovaný papír a krabici si do čtvercové sítě narýsuj rozloženou. Zapiš, jak se těleso nazývá.

4)

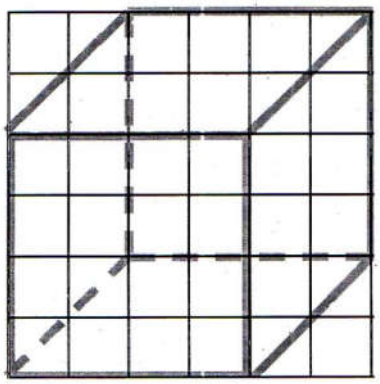

Nyní vidíš krabičku od krému. Nalep si do sešitu čtverečkovaný papír a krabičku si do čtvercové sítě narýsuj rozloženou. Zapiš, jak se těleso nazývá.